Lentes caseiras

Fernando Lang da Silveira
Fernando Lang da Silveira
Instituto de Física - UFRGS

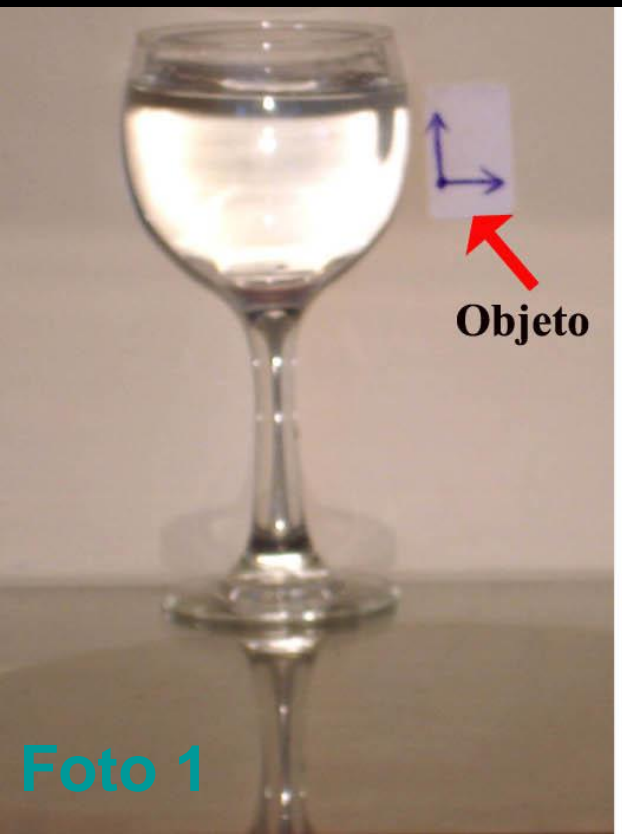

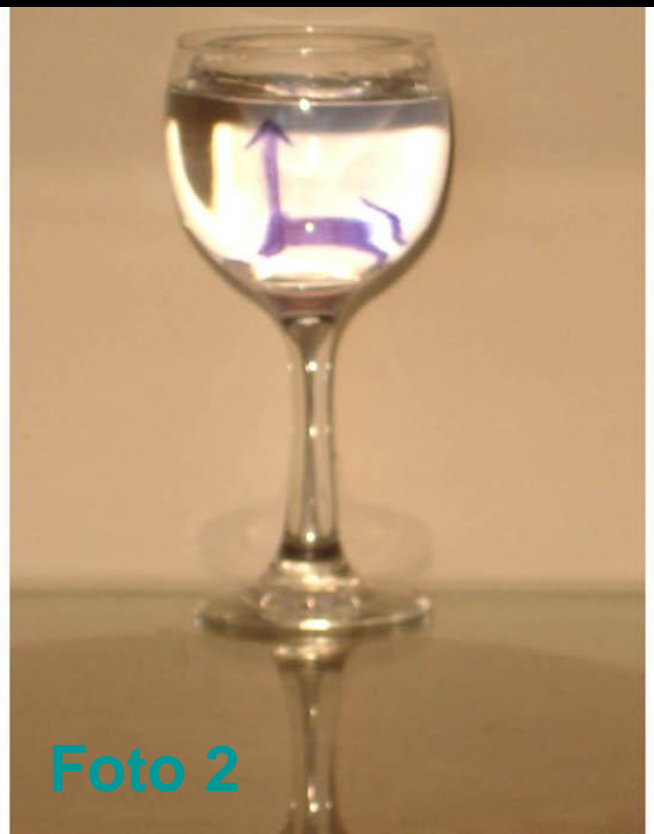

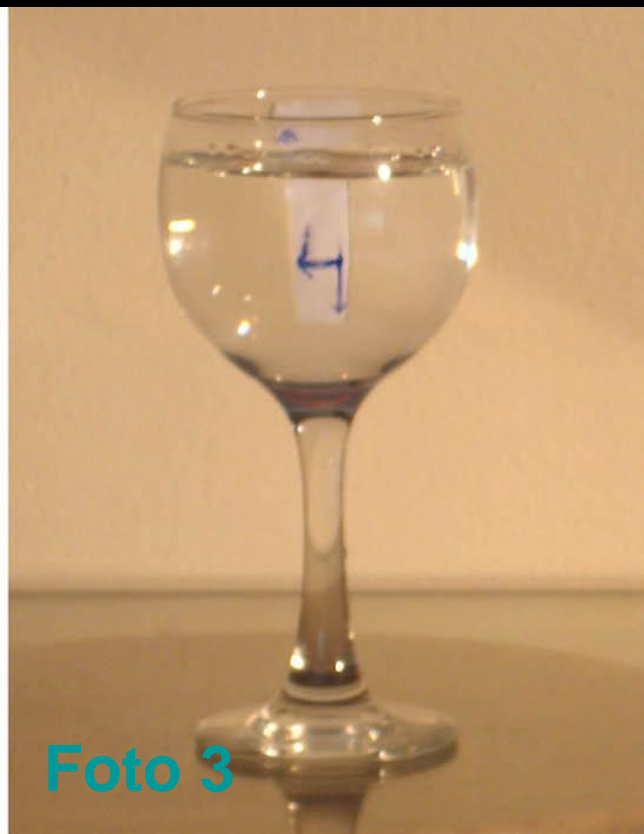

Uma taça com água desempenha o papel de lente como se observa nas fotos abaixo. O objeto para a lente é um etiqueta colada na parede com duas setas desenhadas. Que tipo de imagem a lente conjuga em cada uma das situações mostradas nas fotos 2 e 3?

Um vidro com água desempenha o papel de lente como se observa nas fotos abaixo. O objeto para a lente é um etiqueta colada na parede com duas setas desenhadas. Que tipo de imagem a lente conjuga em cada uma das situações mostradas nas fotos 5 e 6?

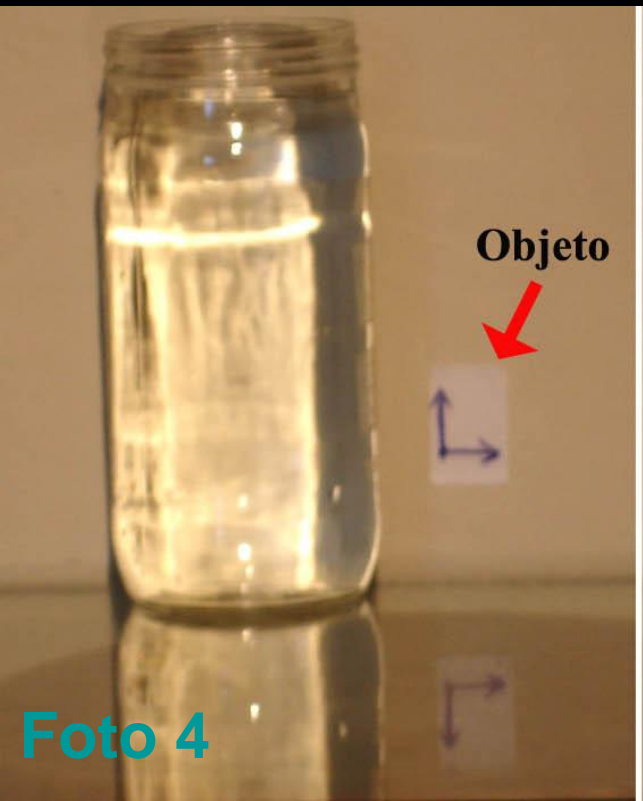

Foto 4

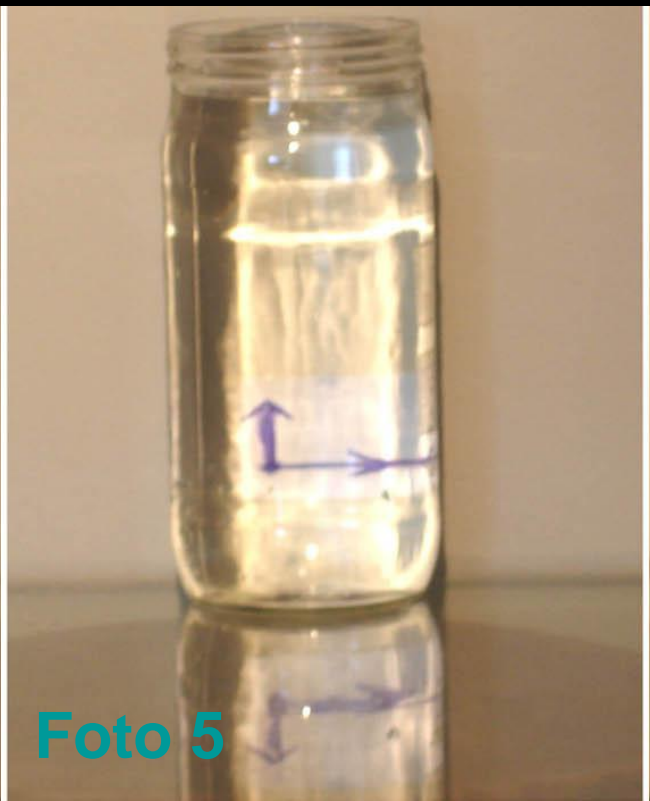

Foto 5

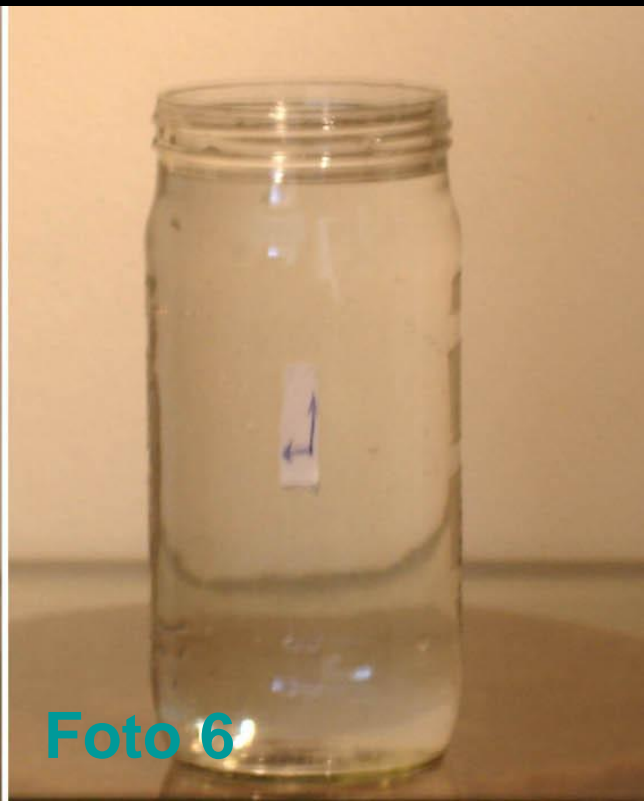

Foto 6

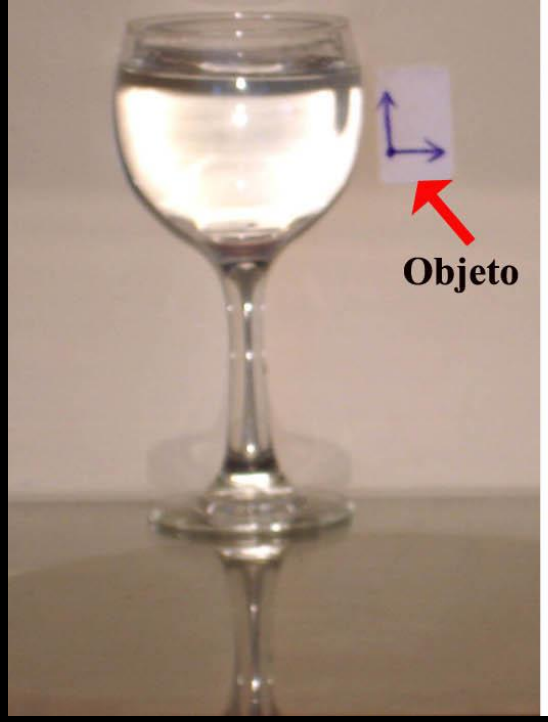
Objeto

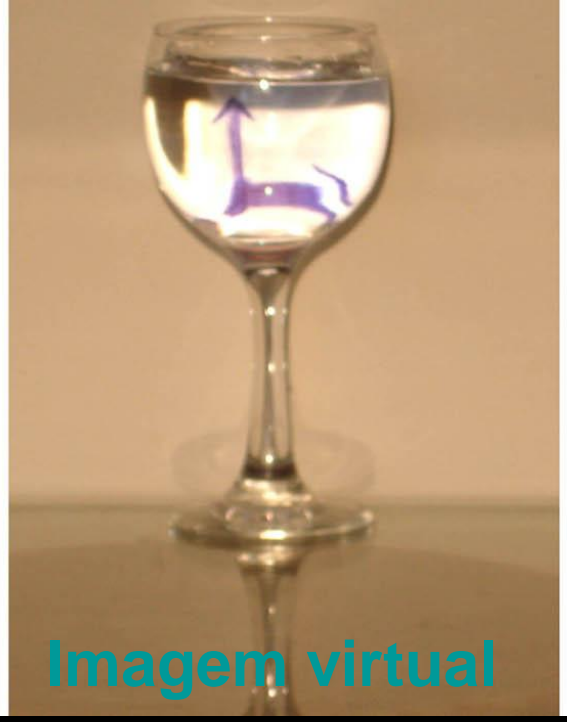
Imagem virtual

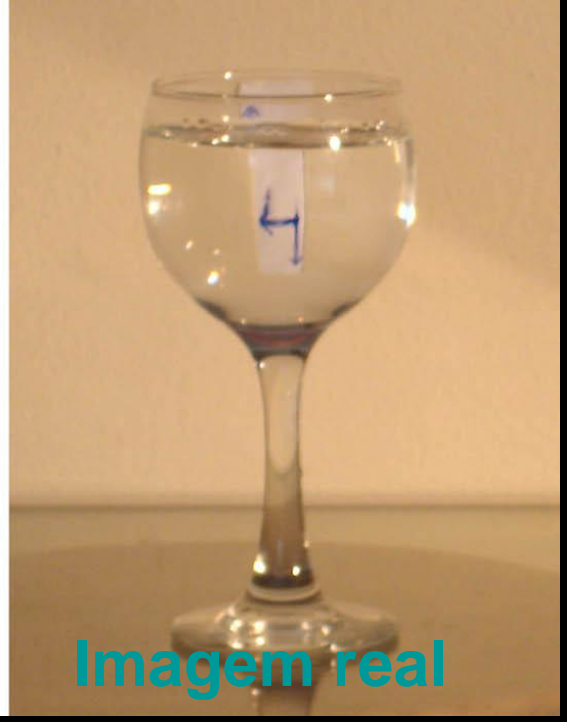
Imagem real

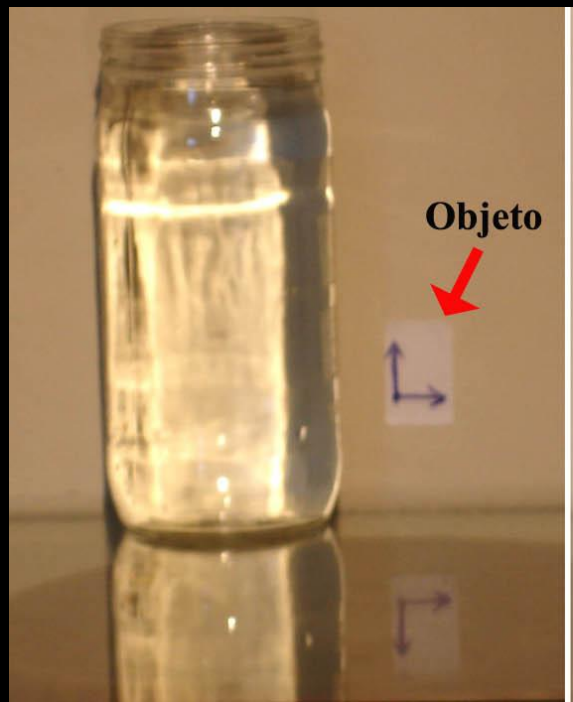
Objeto

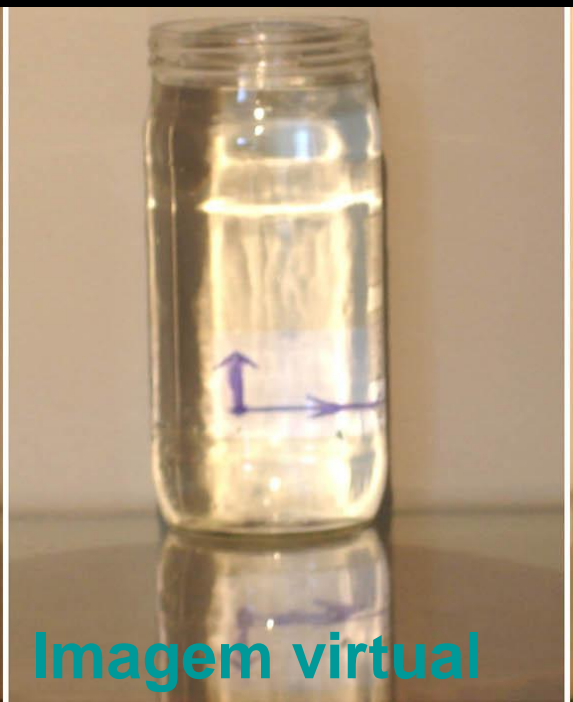
Imagem virtual

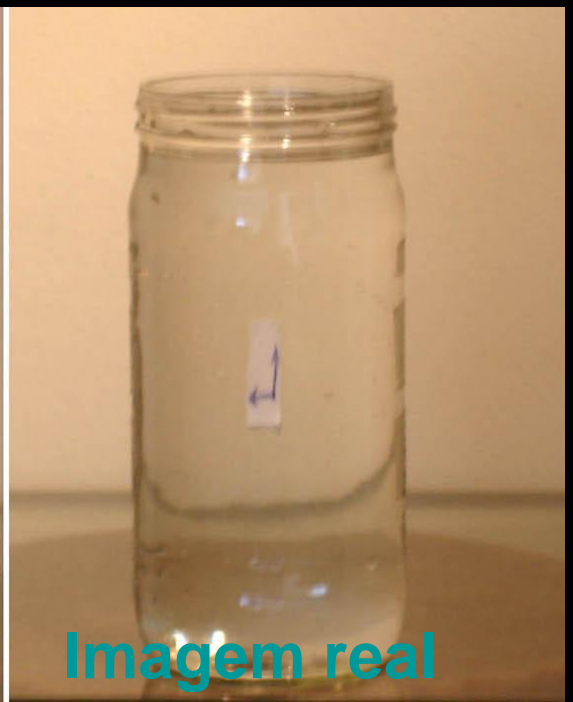
Imagem real

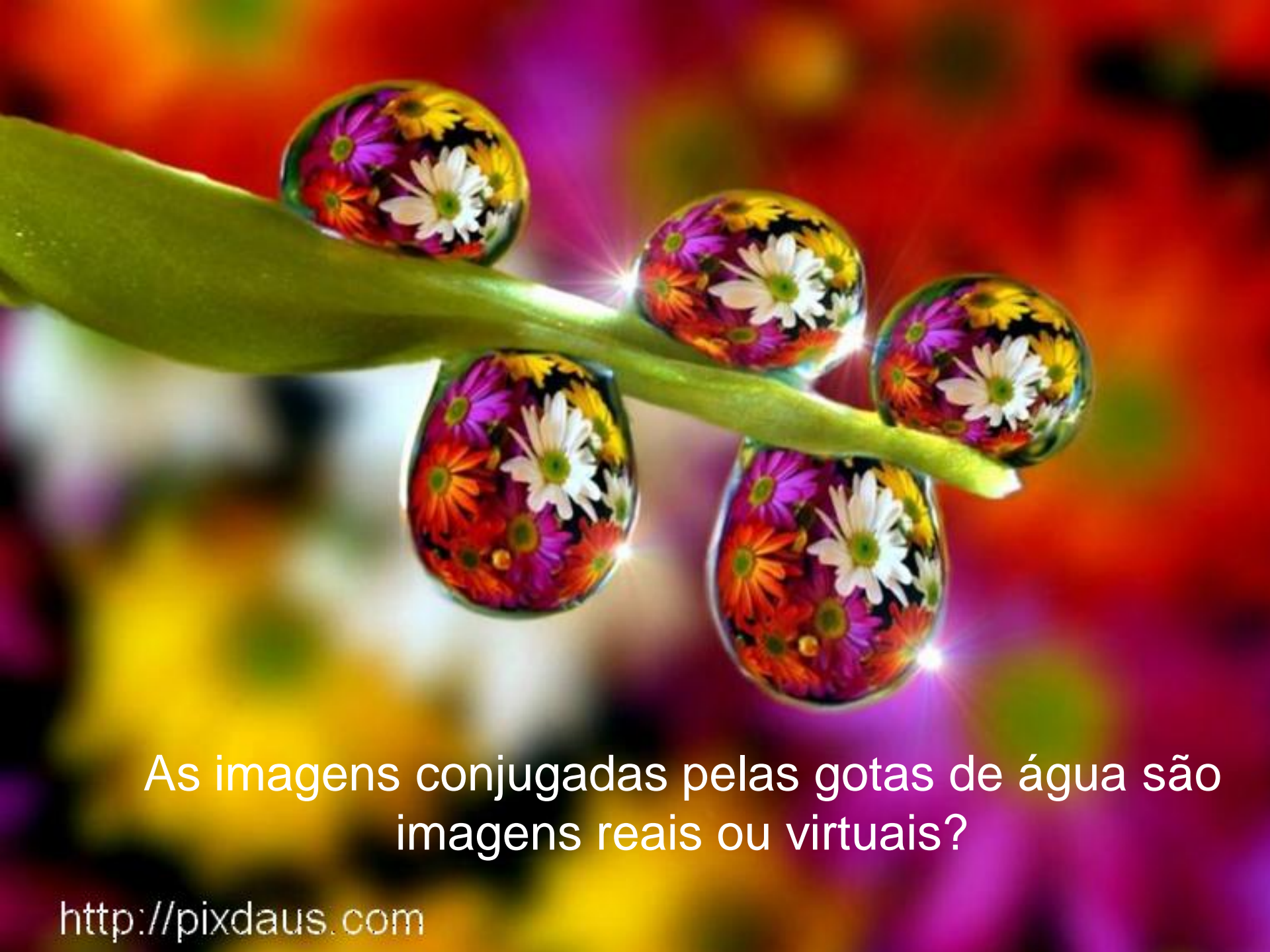
As imagens conjugadas pelas gotas de água são imagens reais ou virtuais?
http://pixdaus.com